

Quels sont ses nombres ? Complète les tableaux puis écris le nombre dans le soleil

Pour chaque nombre, dessine les points et barre les dominos en trop.

17

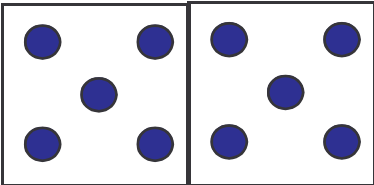

24

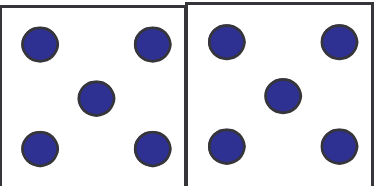

30

15

43

56

 A pair of dice is shown side-by-side. The left die shows a 5 (five blue dots) and the right die shows a 5 (five blue dots).	 A single die is shown, showing a 1 (one blue dot).

 A pair of dice is shown side-by-side. The left die shows a 5 (five blue dots) and the right die shows a 5 (five blue dots).	 A single die is shown, showing a 1 (one blue dot).